# いくつと いくつ ①

| 1ねん くみ | なまえ | |
|---|---|---|

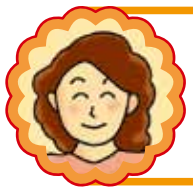

おはじきが 5こ あります。
いくつと いくつに わけたでしょうか。

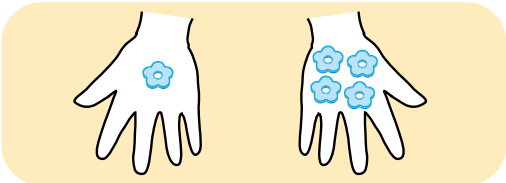

1 と 4

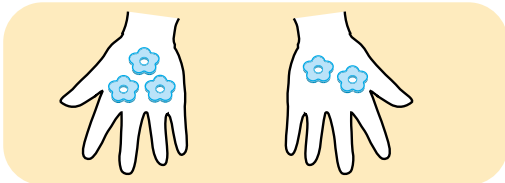

3 と 2

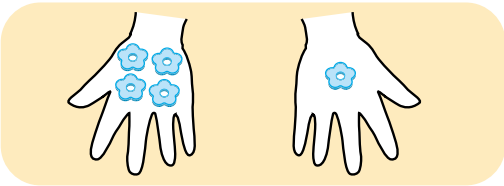

4 と 1

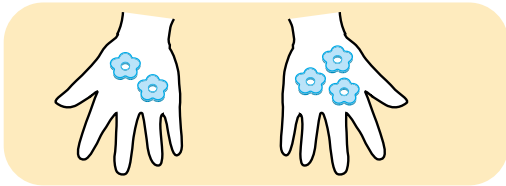

2 と 3

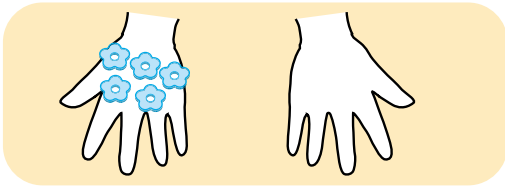

5 と 0

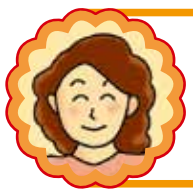

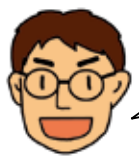

おはじきが 6こ あります。
かくした おはじきは なんこでしょうか。

みえて いる おはじきの
かずだけ いろを ぬって
みよう。

いろを ぬらなかった
おはじきは いくつかな。

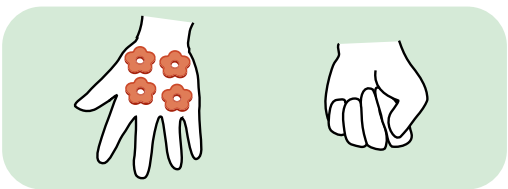

4 と 2

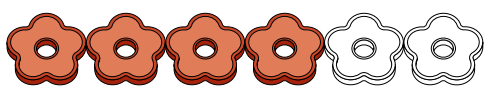

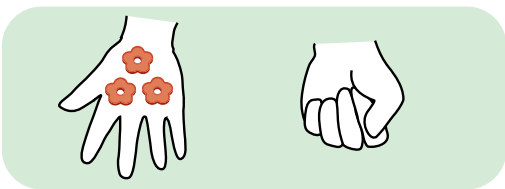

3 と 3

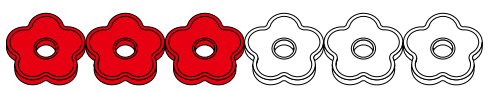

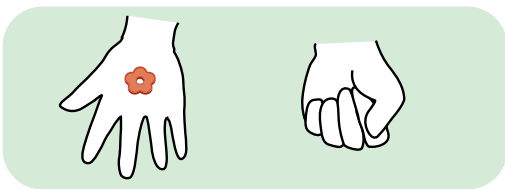

1 と 5

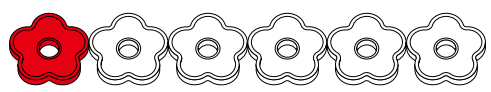

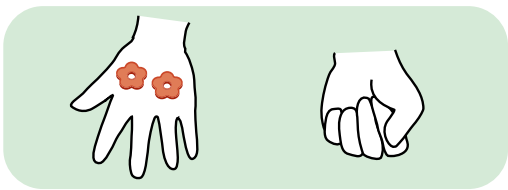

2 と 4

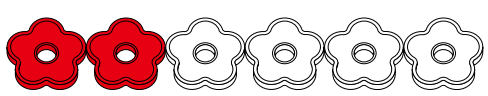

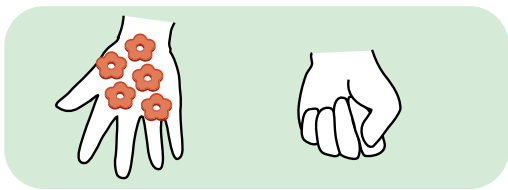

5 と 1

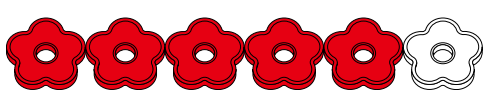

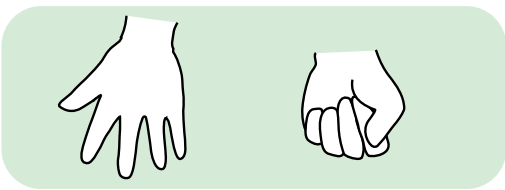

0 と 6

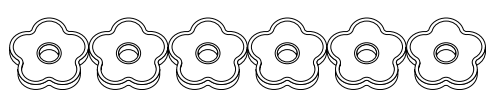

# いくつと いくつ ②

| 1ねん くみ | なまえ | |
|---|---|---|

## 7 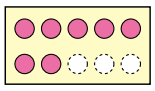 に なるように カード(かあど)に いろを ぬりましょう。

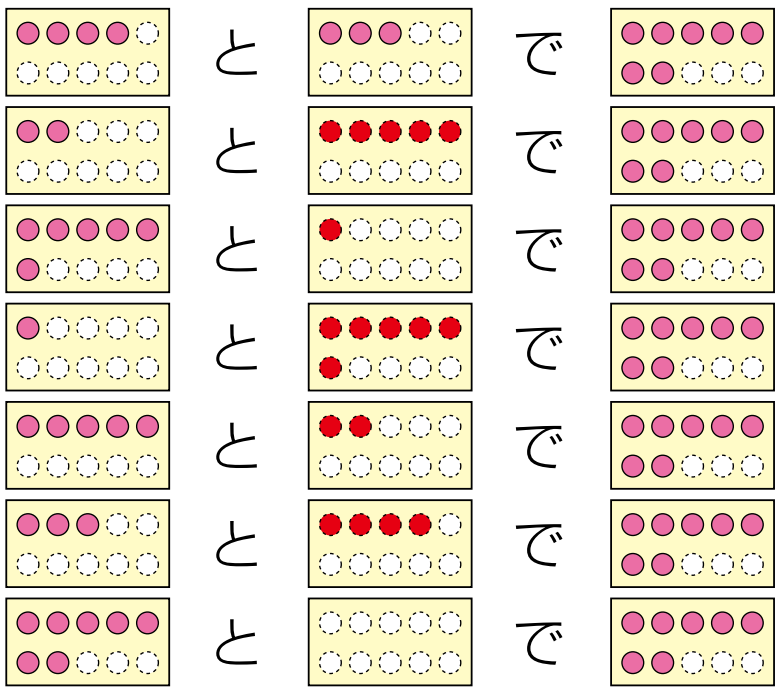

| | | | | | | | | |
|---|---|---|---|---|---|---|---|---|
| と | で | ⇨ | 4 | と | 3 | で | 7 |
| と | で | ⇨ | 2 | と | 5 | で | 7 |
| と | で | ⇨ | 6 | と | 1 | で | 7 |
| と | で | ⇨ | 1 | と | 6 | で | 7 |
| と | で | ⇨ | 5 | と | 2 | で | 7 |
| と | で | ⇨ | 3 | と | 4 | で | 7 |
| と | で | ⇨ | 7 | と | 0 | で | 7 |

## 8 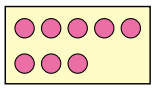 に なるように せんで むすびましょう。

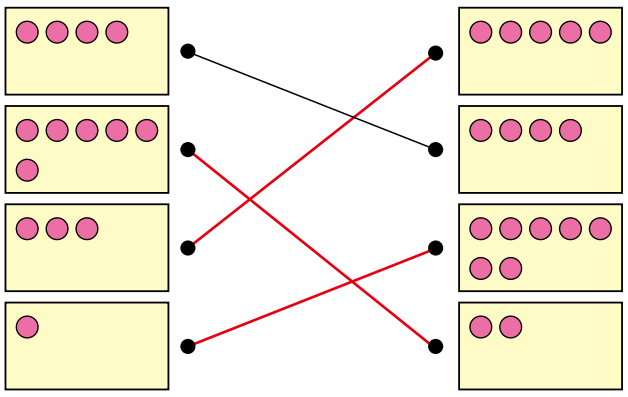

| | | | | | | | |
|---|---|---|---|---|---|---|---|
| ⇨ | 3 | と | 5 | で | 8 |
| ⇨ | 4 | と | 4 | で | 8 |
| ⇨ | 1 | と | 7 | で | 8 |
| ⇨ | 6 | と | 2 | で | 8 |

## りんごの かずが 9に なるように えを かきましょう。

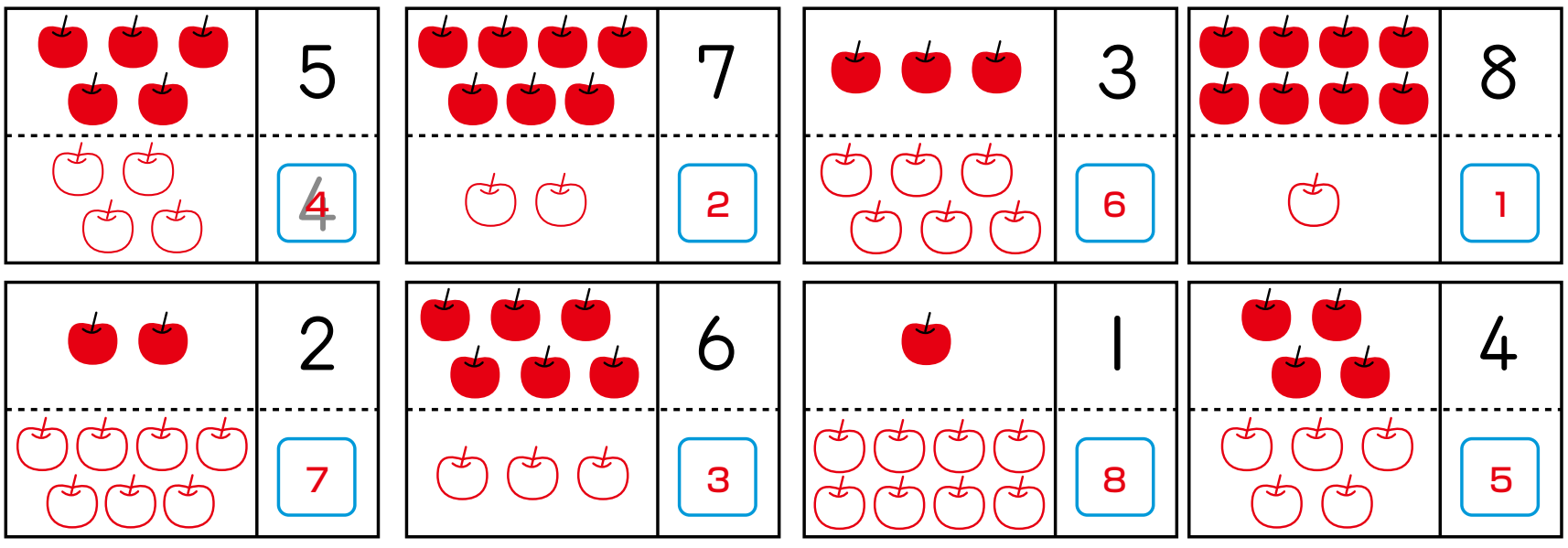

# いくつと いくつ ③

| 1ねん　くみ | なまえ | |
|---|---|---|

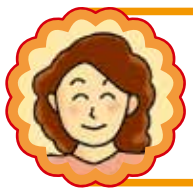

10は いくつと いくつに わけられるでしょうか。
ブロックの かずを かぞえて かんがえて みましょう。

10 → 8 と 2

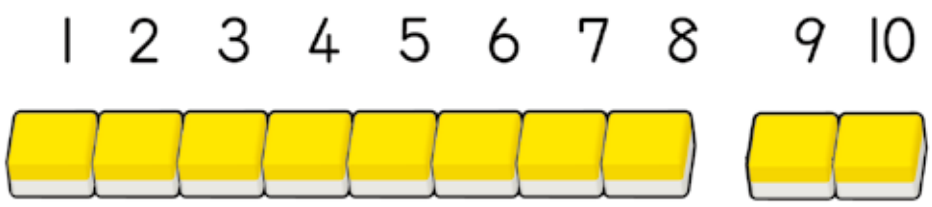


10 → 7 と 3

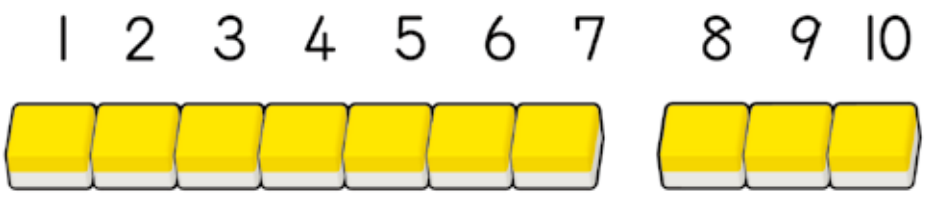


10 → 1 と 9

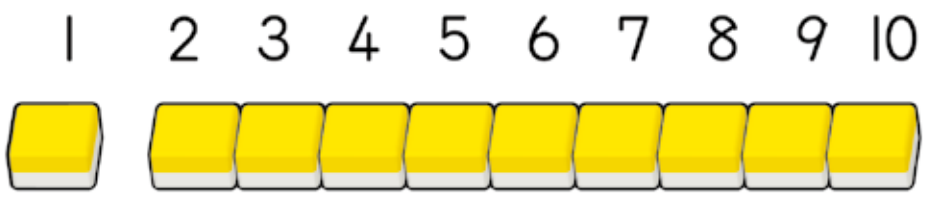


10 → 5 と 5

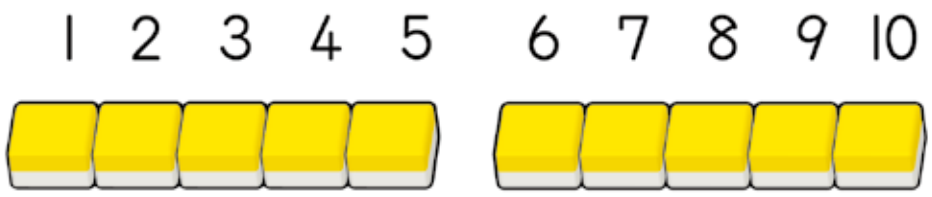


10 → 6 と 4

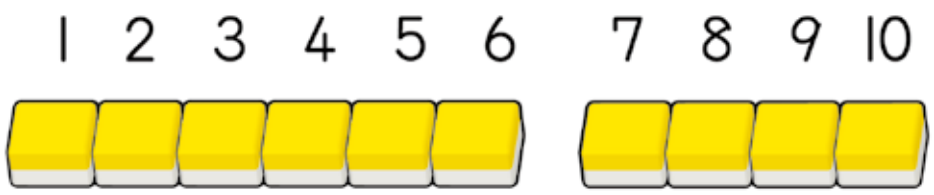


10 → 4 と 6

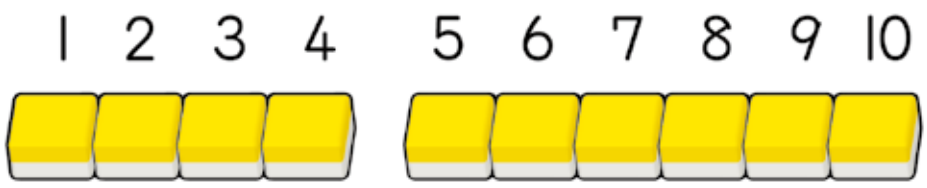


10 → 10 と 0

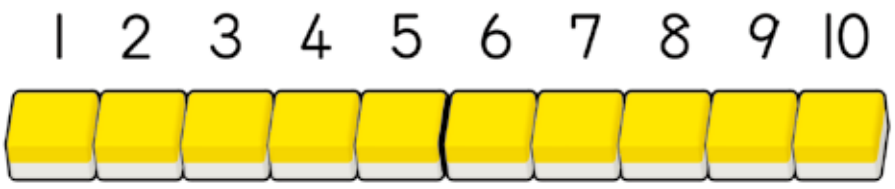